LES SYMÉTRIES

Les images ci-dessous sont-elles symétriques ?

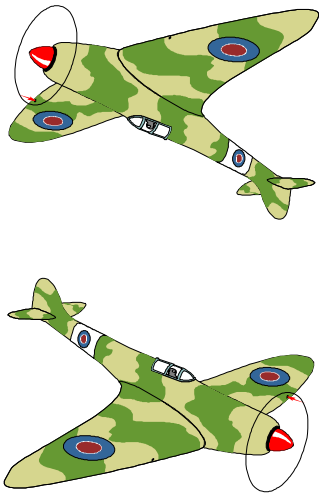	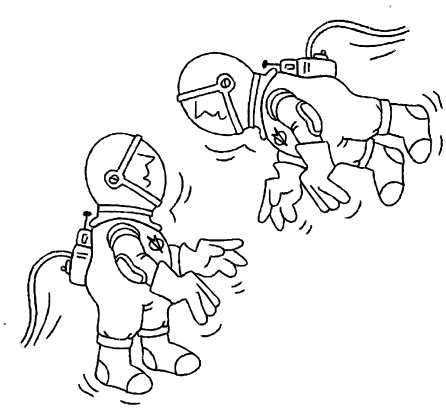	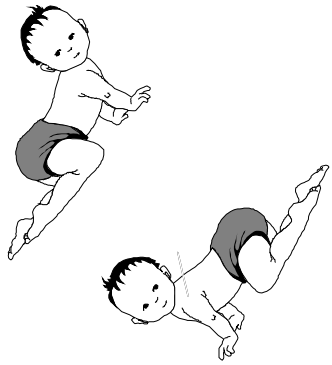

Aide : joignez par des segments des points correspondants.

Utiliser du papier calque pour construire les images du kangourou par les symétries indiquées.

SYMETRIE AXIALE

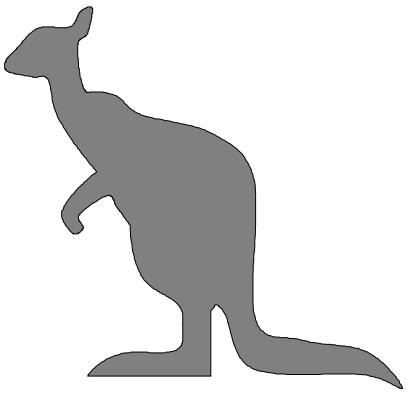

(retournement)

axe _____

SYMETRIE CENTRALE

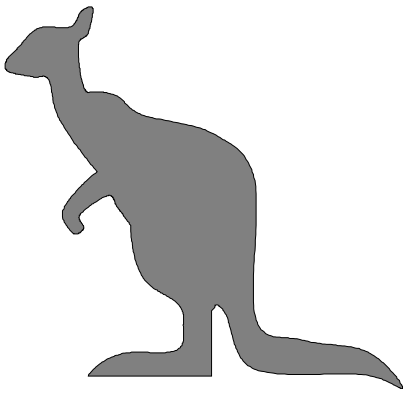

(Demi-tour)

O +

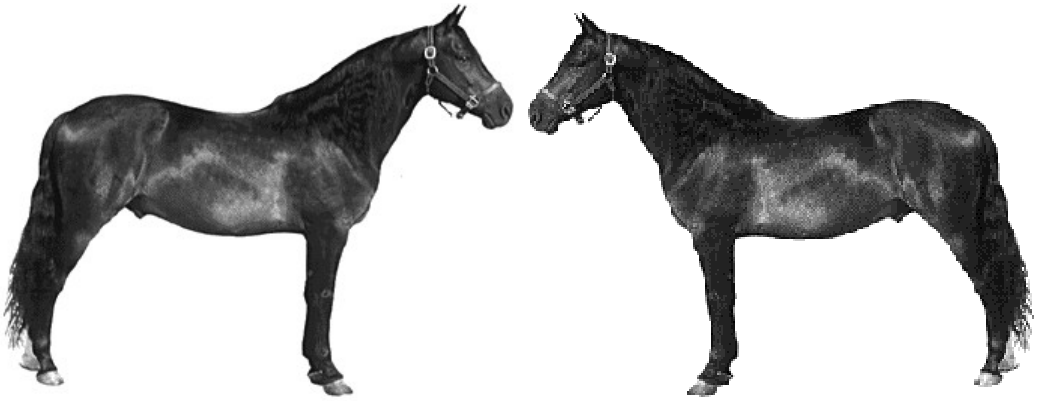

Découper les deux chevaux ci-dessous et les coller plus bas pour obtenir les symétriques indiqués.

Symétrie axiale

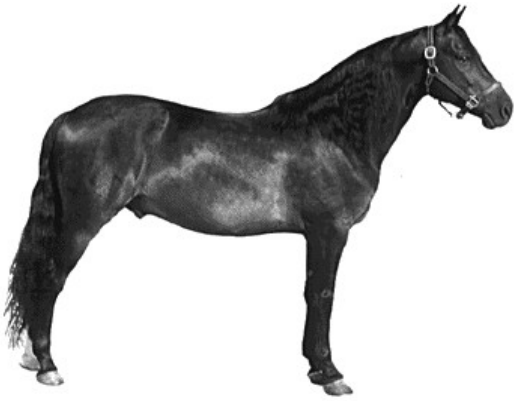

axe

Symétrie centrale

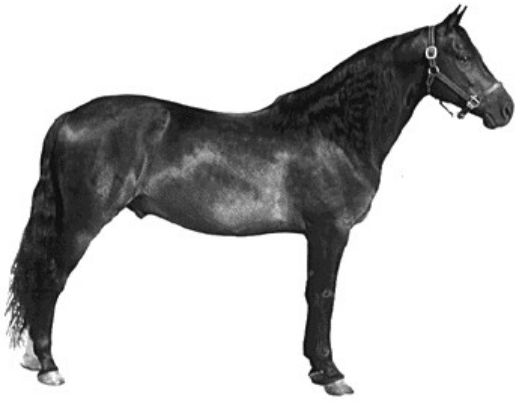

O